Porównywanie liczebności zbiorów: MNIEJ, WIĘCEJ, TYLE SAMO. CZ.1

Porównaj zbiory i powiedz, w którym zbiorze jest więcej, w którym mniej, a w którym tyle samo elementów .

4

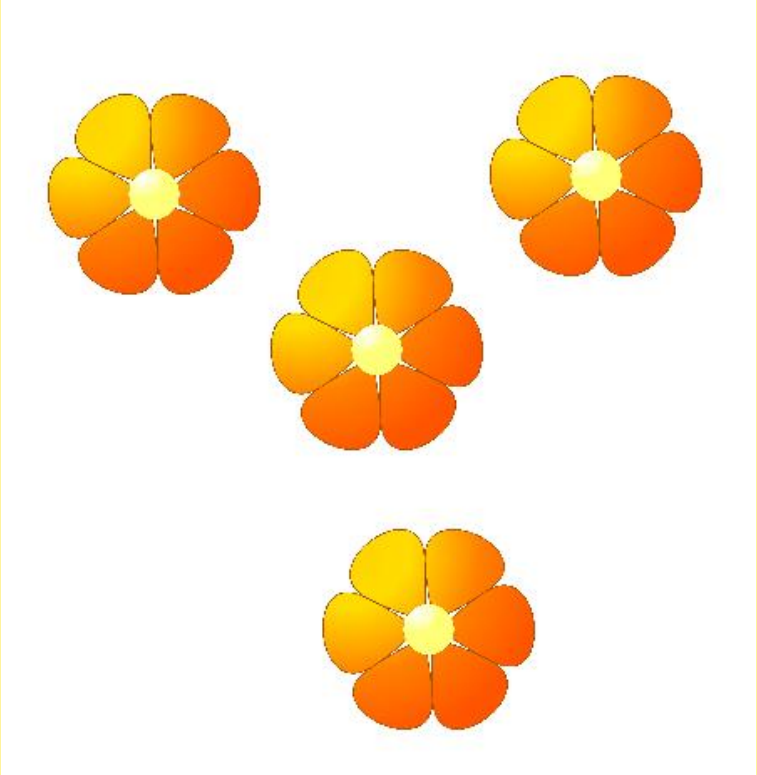

5

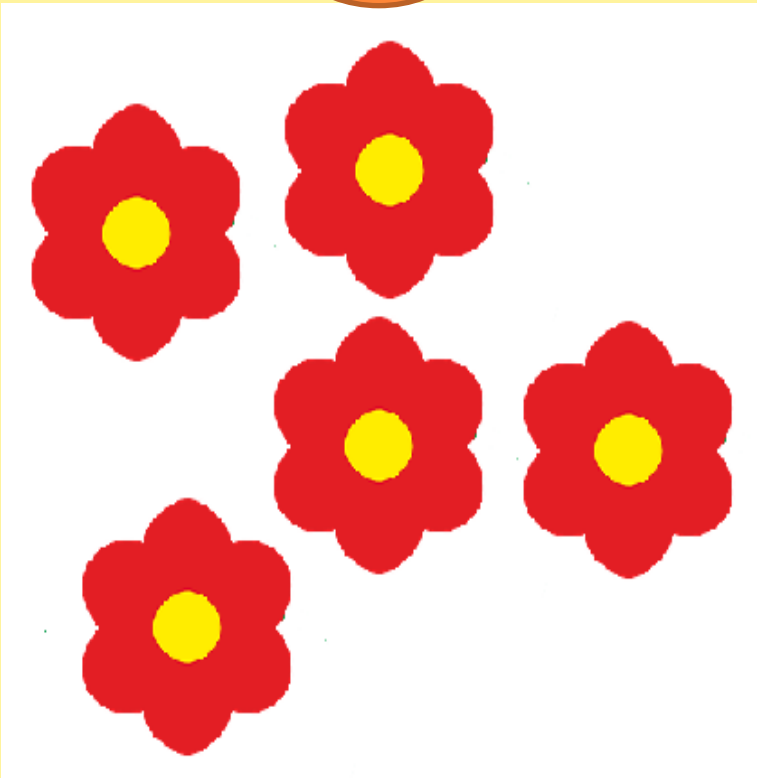

MNIEJ

WIĘCEJ

8

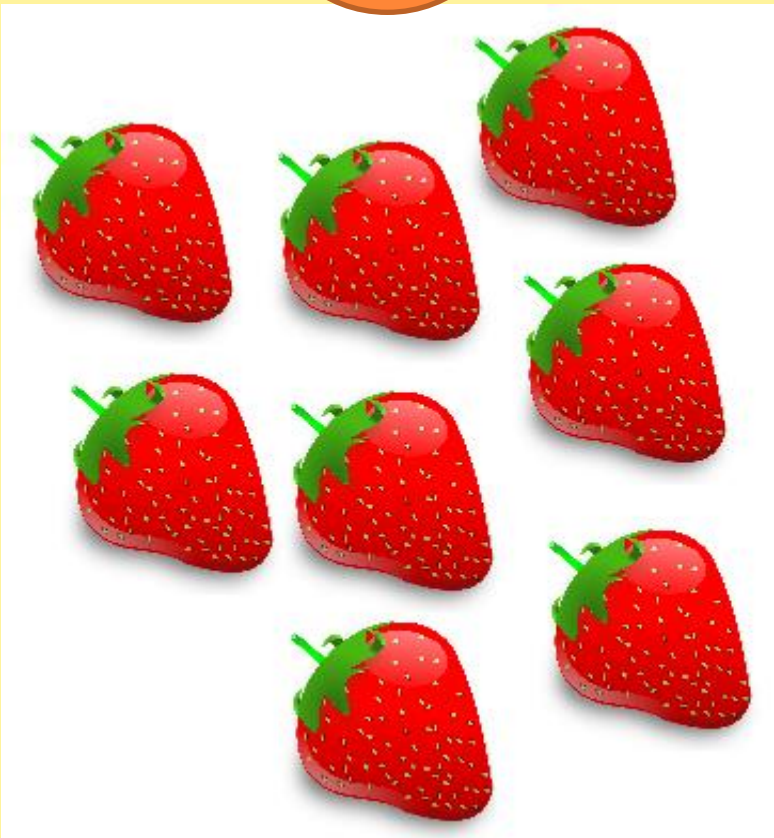

6

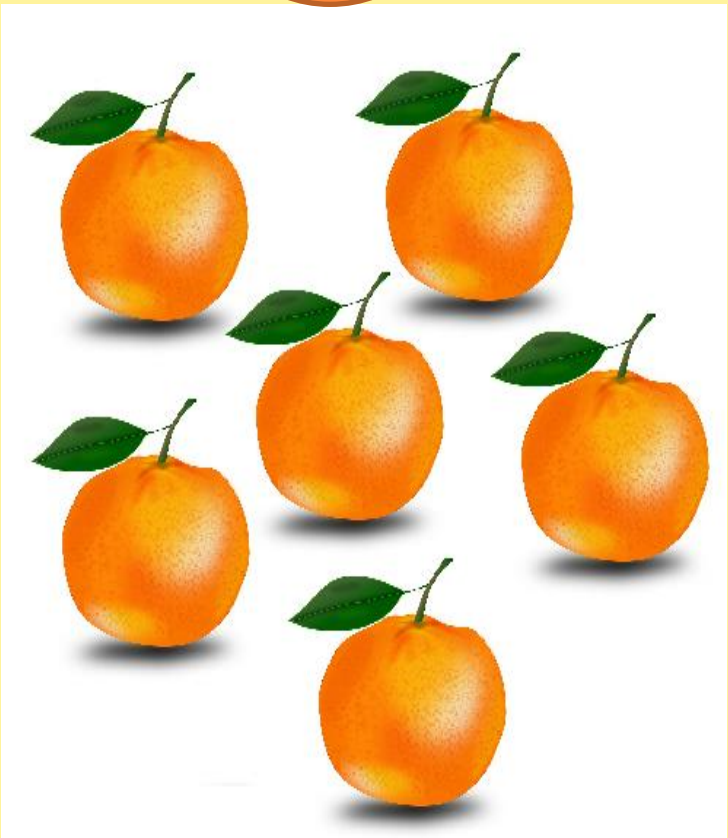

WIĘCEJ

MNIEJ

12

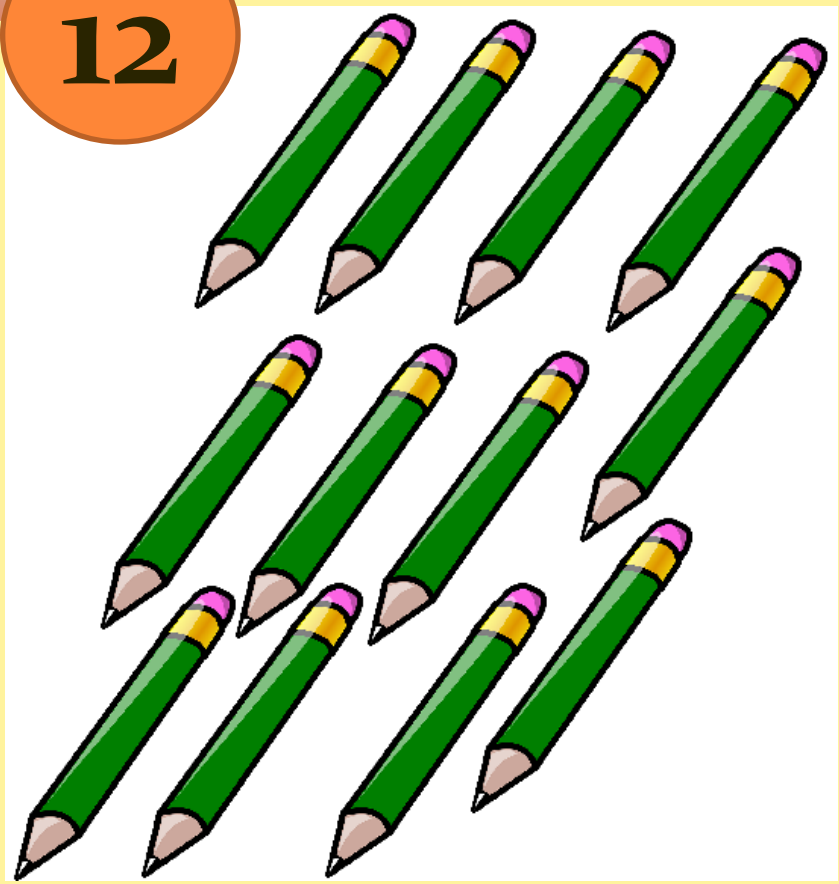

12

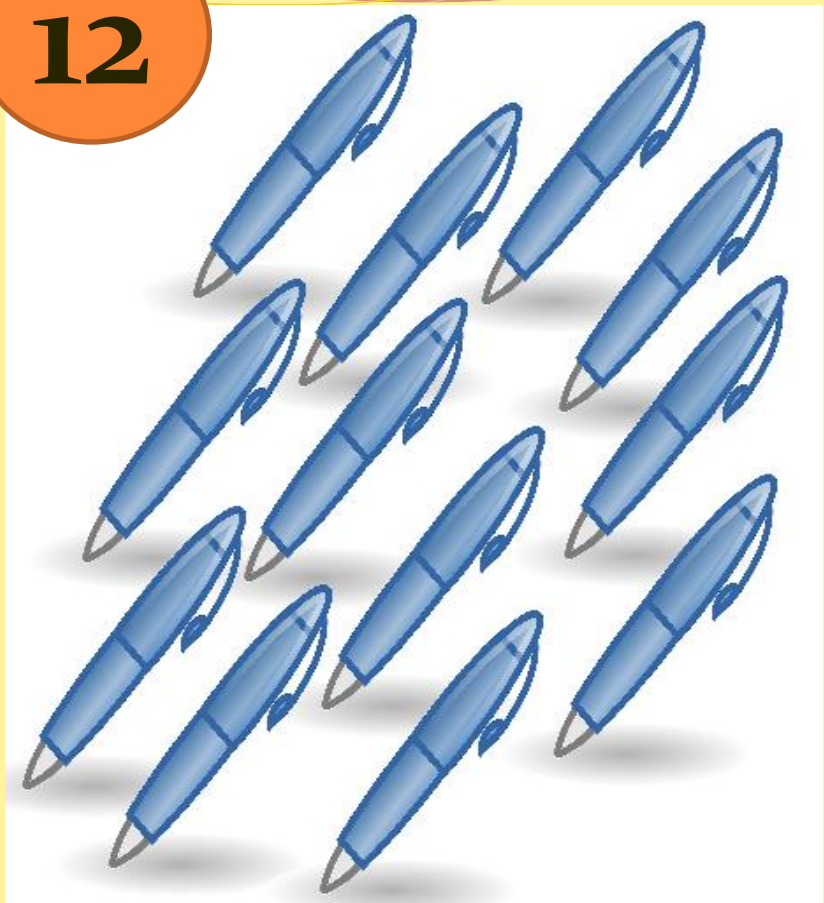

TYLE SAMO